1. Narysuj w tabeli odpowiednią liczbę figur geometrycznych.

4 △	
3 □	
1 ▭	
5 ○	

2. Rysuj strzałki według instrukcji. Zacznij od kropki. Pokoloruj na niebiesko kwadrat.

3 ↓ 3 → 3 ↑ 3 ←

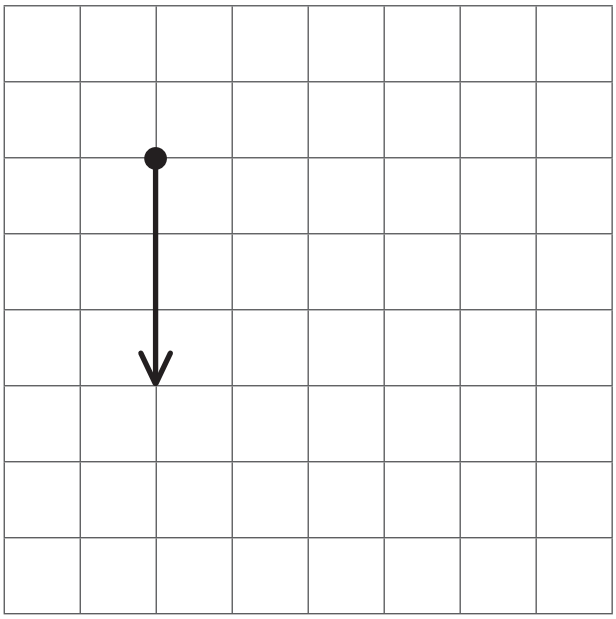

4 ↓ 6 → 4 ↑ 6 ←

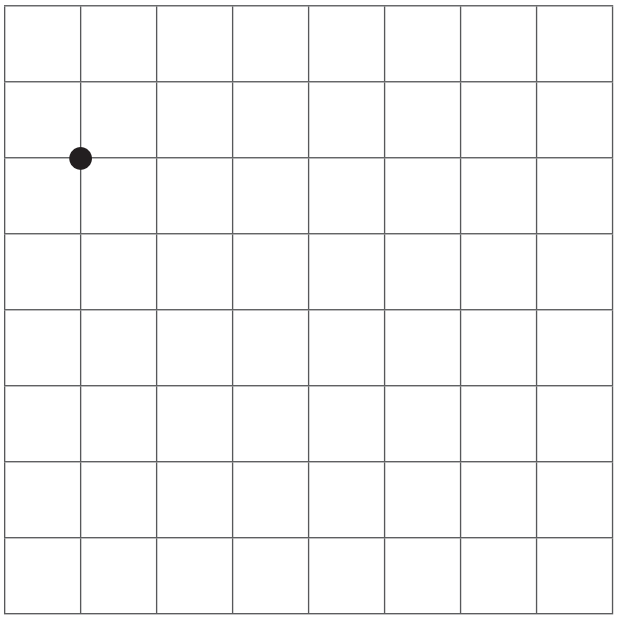

© Wydawnictwo Szkolne PWN